Name: Kerzengrößen 05.01.2020

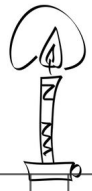

Die grüne Kerze ist 15 cm lang und brennt in 10 Stunden völlig ab.
Die rote Kerze ist 20 cm lang und erlischt nach 8 Stunden.

①

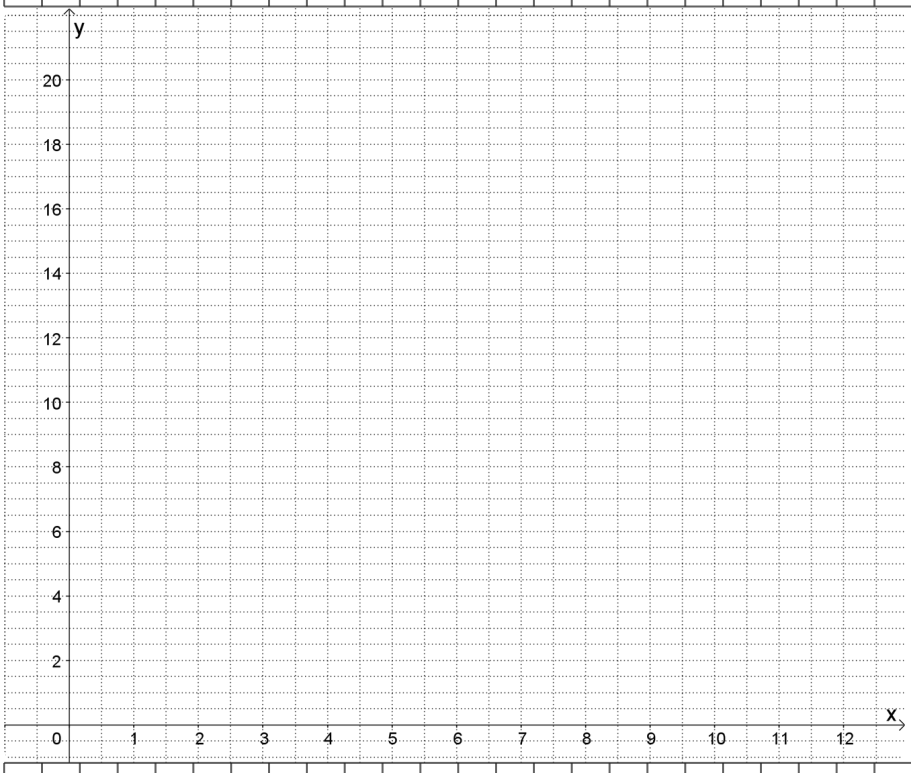

Stelle jeweils die Funktionsgleichungen auf und zeichne die Graphen in ein gemeinsames Koordinatensystem.

② Bestimme aus der Zeichnung sowie rechnerisch, zu welchem Zeitpunkt beide Kerzen gleich lang sind.

③ Bestimme anhand der Zeichnung, wann die grüne Kerze höher als die rote Kerze ist.

④ Markiere auf der x-Achse den Bereich, für den die grüne Kerze höher als die rote ist.

Angaben zu den Urhebern und Lizenzbedingungen der einzelnen Bestandteile dieses Dokuments finden Sie unter
https://www.tutory.de/entdecken/dokument/53075f8b