①

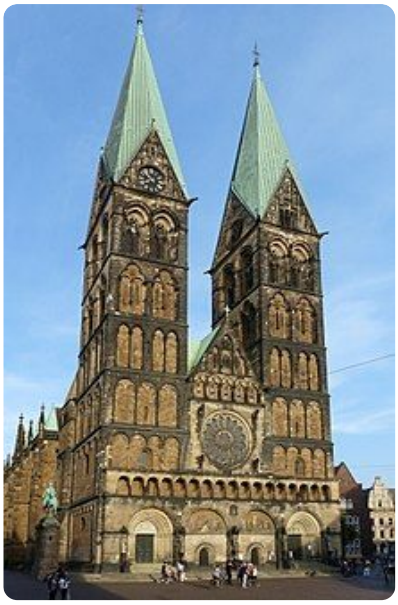

Hier siehst du ein Bild vom Bremer Dom. In Wirklichkeit ist dieser Dom 98 m hoch. Berechne den Maßstab, in dem der Dom hier dargestellt ist. / 3

② Berechne die fehlenden Werte. Trage diese in einer passenden Einheit in die Tabelle ein. / 4

	a)	b)	c)	d)
Faktor	1:5000000	0,007		3 %
Original	2,3 km		0,03 mm	123 cm
Kopie		8,7 cm	12 km	

Angaben zu den Urhebern und Lizenzbedingungen der einzelnen Bestandteile dieses Dokuments finden Sie unter
https://www.tutory.de/entdecken/dokument/8d0a93f2

③

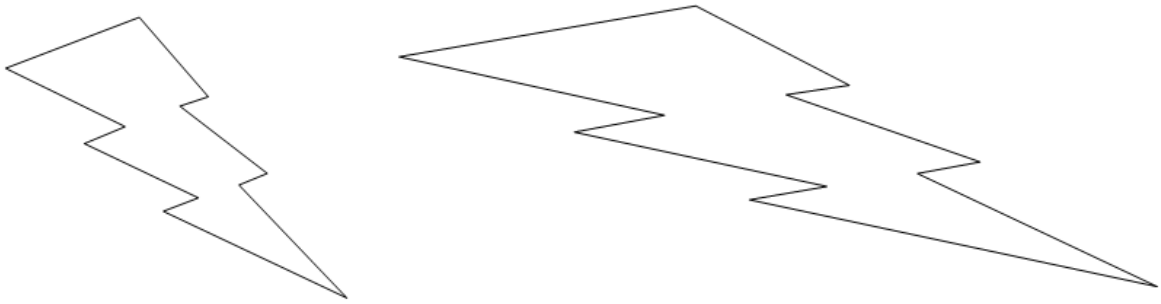

Beweise, dass beide Figuren nicht ähnlich sind. Erkläre anschließend, wann zwei Figuren ähnlich sind. / 4

Angaben zu den Urhebern und Lizenzbedingungen der einzelnen Bestandteile dieses Dokuments finden Sie unter
https://www.tutory.de/entdecken/dokument/8d0a93f2

④

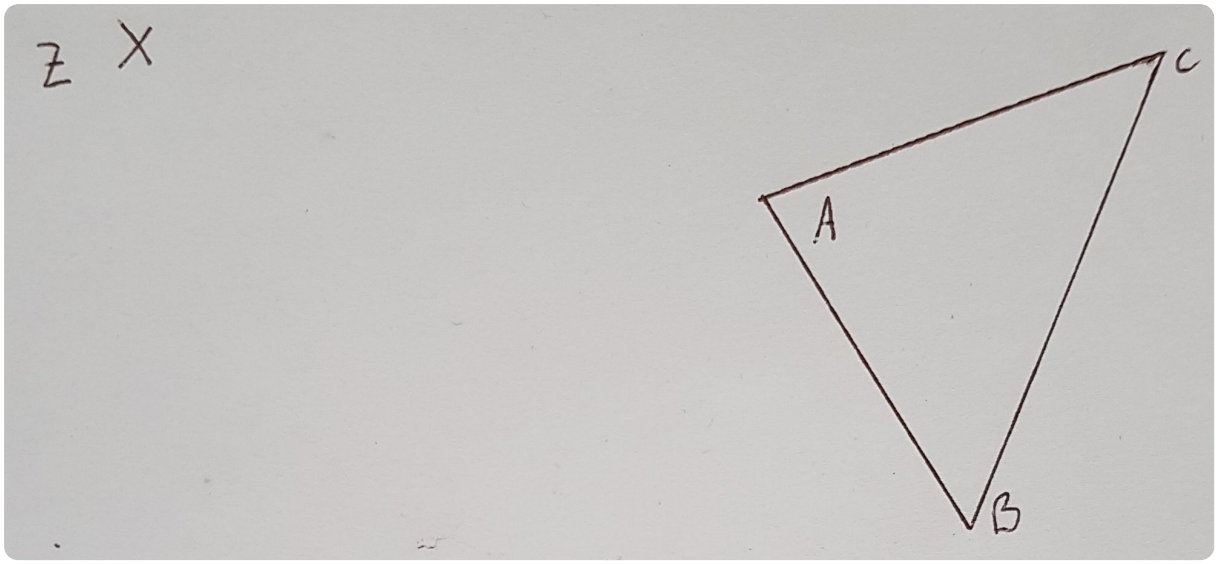

Führe eine zentrische Streckung mit dem Faktor k = 0,7 durch. / 5

⑤

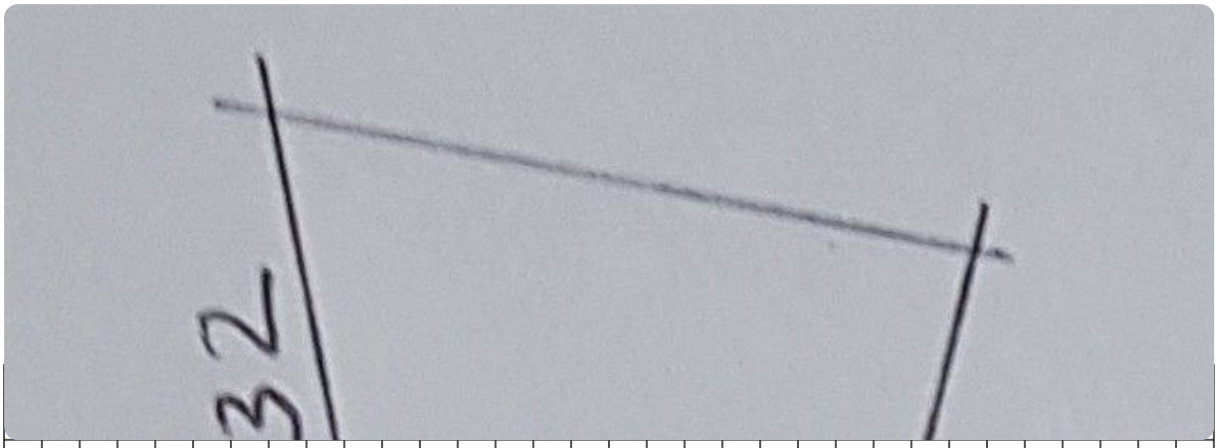

Berechne jeweils die fehlende Strecke. / 6

Angaben zu den Urhebern und Lizenzbedingungen der einzelnen Bestandteile dieses Dokuments finden Sie unter
https://www.tutory.de/entdecken/dokument/8d0a93f2

⑥

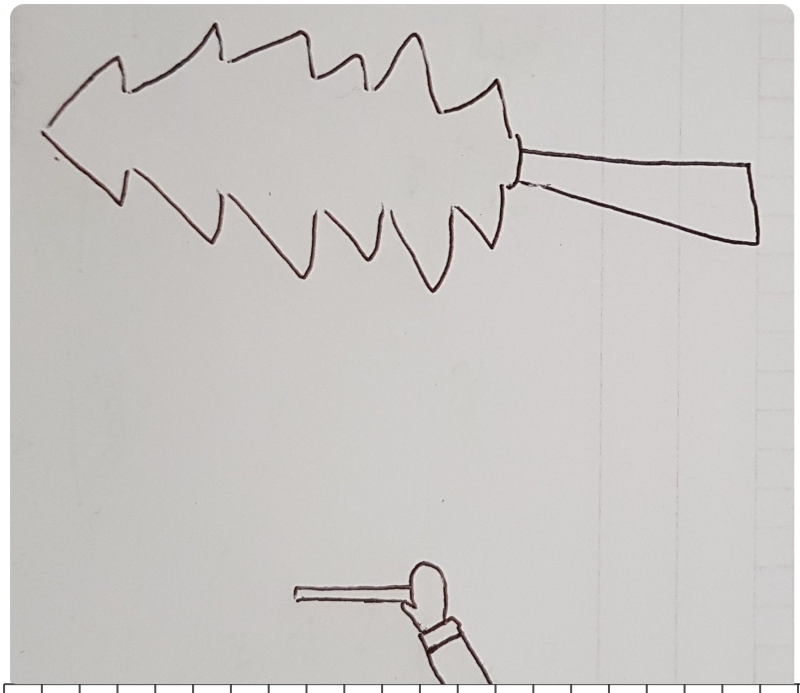

Die Stadt Bremen möchte für ihren Weihnachtsmarkt einen mindestens 12 m hohen Tannenbaum aufstellen. Der Förster geht mit einem 30 cm langen Stab zu einem seiner Bäume und peilt die Spitze des Baumes an. Er steht jetzt 27 m weit vom Baumstamm entfernt. Aufgrund seiner Körpermaße weiß er, dass sich der Stab 70 cm von seinem Körprer entfernt und 1,7m über dem Boden befindet. / 5

Punkte: **/ 27**	Note	Unterschrift

Elternunterschrift

Angaben zu den Urhebern und Lizenzbedingungen der einzelnen Bestandteile dieses Dokuments finden Sie unter
https://www.tutory.de/entdecken/dokument/8d0a93f2