① Berechne die Höhe der Türme. Alle Größen werden in Augenhöhe von 1,70m gemessen.
a) **Turm 1:** Gemessen wird in 35m Entfernung vom Turm. Über einen Stab, der 4,20m vom Betrachter entfernt steht und 3,20m hoch ist, wird die Turmspitze angepeilt.

b) **Turm 2:** Gemessen wird ebenfalls in 35m Entfernung vom Turm. Mit einem Theodolit wurde ein Winkel von 23,2° gemessen.

**Zeichne die gegebenen Werte in die jeweilige Skizze ein.**

**a)**

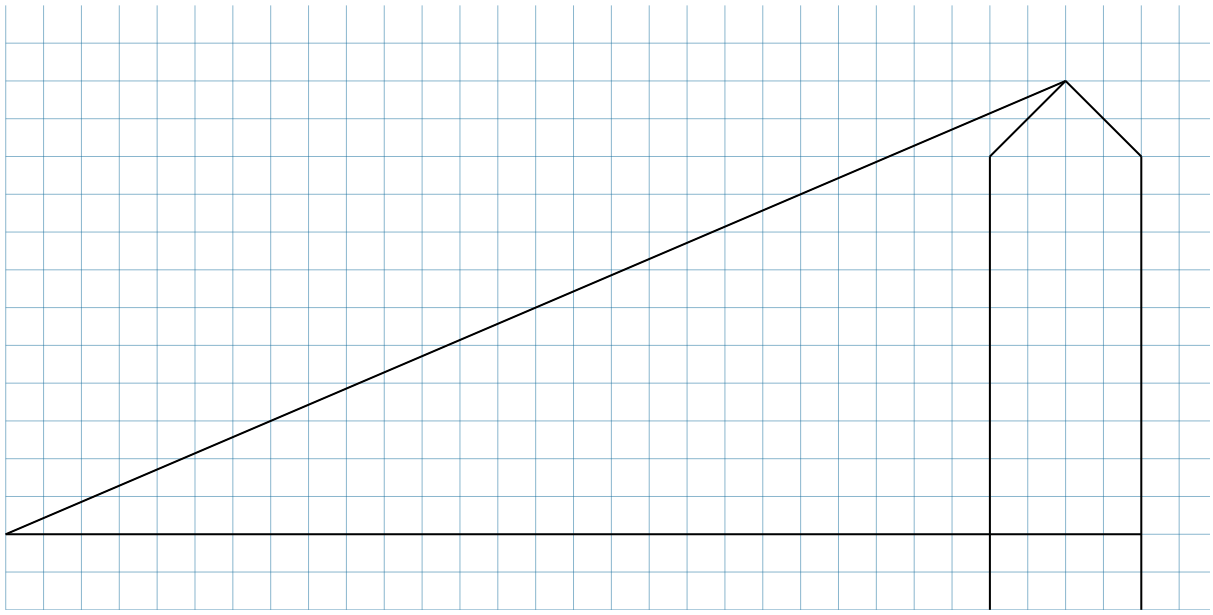

Skizze Turm 1

Rechnung Turm 1



Angaben zu den Urhebern und Lizenzbedingungen der einzelnen Bestandteile dieses Dokuments finden Sie unter
https://www.tutory.de/entdecken/dokument/c8a847ed

**b)**

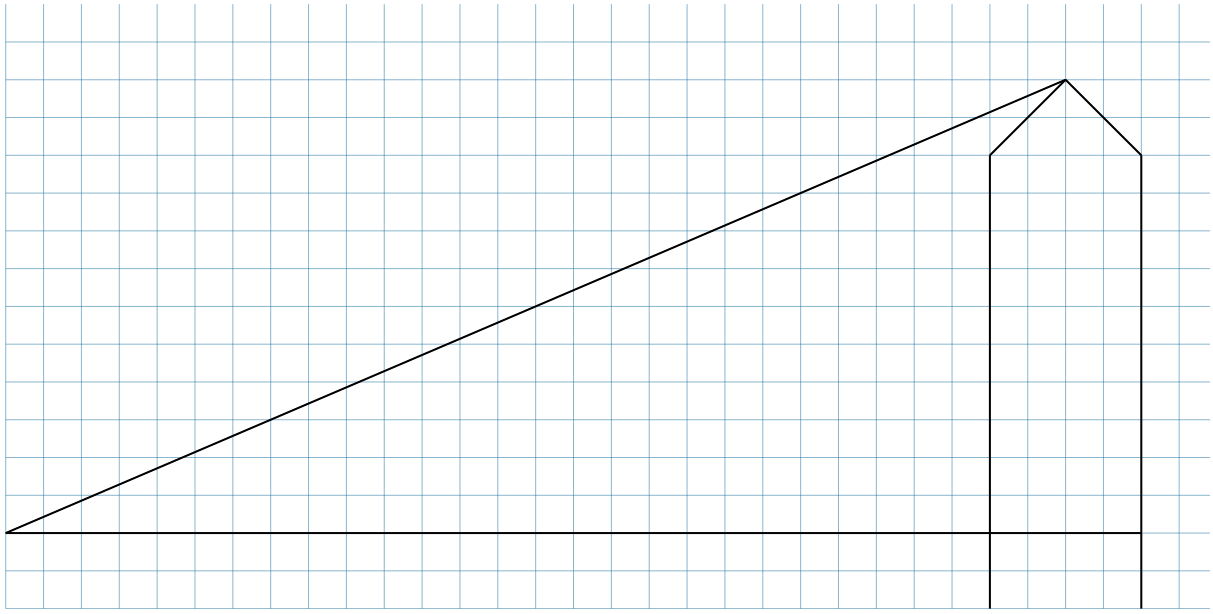

Skizze Turm 2

Rechnung Turm 1



Angaben zu den Urhebern und Lizenzbedingungen der einzelnen Bestandteile dieses Dokuments finden Sie unter
https://www.tutory.de/entdecken/dokument/c8a847ed