Station

Buchstaben im Gitternetz

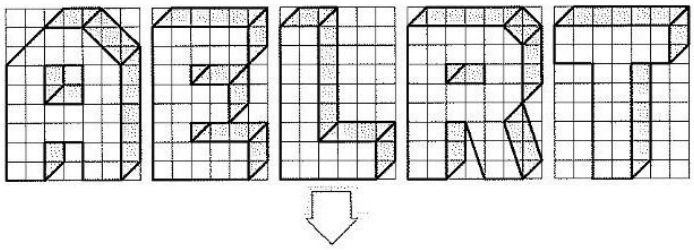

Hier siehst du einige Buchstaben als Schrägbild dargestellt. Zeichne anhand dieser Buchstaben ein vergrößertes Schrägbild des Wortes TALER.

Station

Mehrfachspiegelungen im Gitternetz

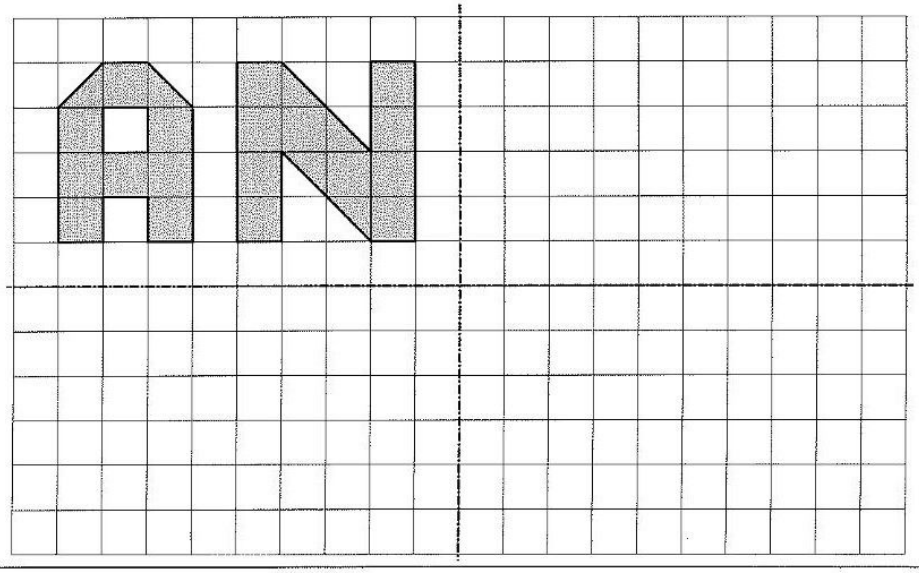

Spiegele die Buchstaben einmal an der waagerechten Achse und dann zweimal an der senkrechten Achse. Es entstehen drei Spiegelbilder. Du kannst dein fertiges Bild farbig ausmalen.

anonym

Angaben zu den Urhebern und Lizenzbedingungen der einzelnen Bestandteile dieses Dokuments finden Sie unter
https://www.tutory.de/entdecken/dokument/stationenlernen-geometrie-3-4-i-1

Station

Buchstaben im Gitternetz

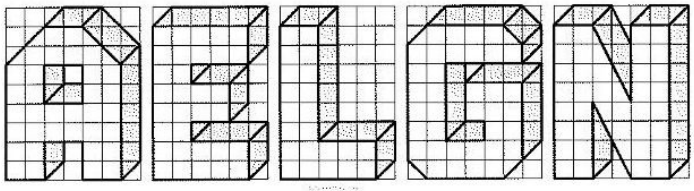

Hier siehst du einige Buchstaben als Schrägbild dargestellt. Zeichne anhand dieser Buchstaben ein vergrößertes Schrägbild des Wortes NAGEL.

Station

Mehrfachspiegelungen im Gitternetz

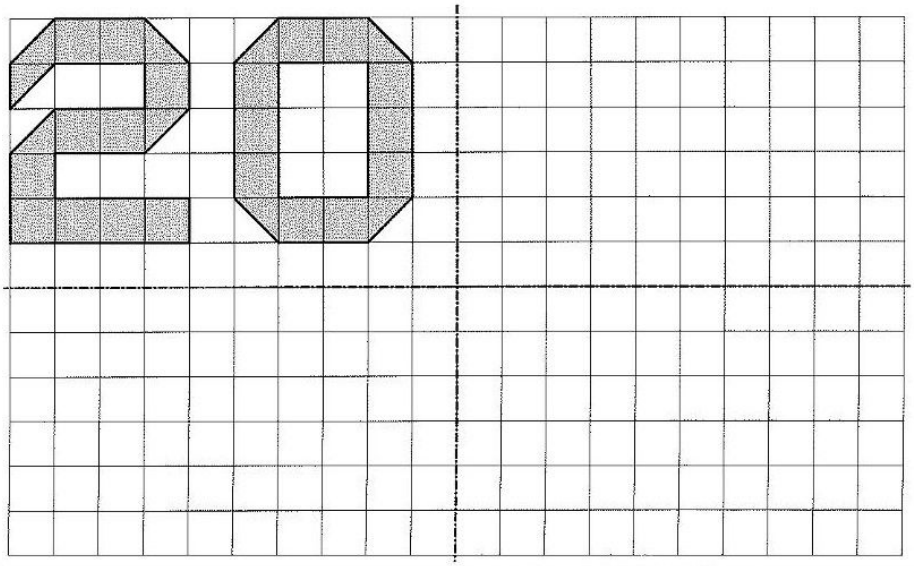

Spiegele die Zahlen einmal an der waagerechten Achse und dann zweimal an der senkrechten Achse. Es entstehen drei Spiegelbilder. Du kannst dein fertiges Bild ausmalen.

anonym

Angaben zu den Urhebern und Lizenzbedingungen der einzelnen Bestandteile dieses Dokuments finden Sie unter
https://www.tutory.de/entdecken/dokument/stationenlernen-geometrie-3-4-i-1