Station

E

Parallel und senkrecht

A Zeichne mit dem Geodreieck vier Geraden, die parallel zu g sind.

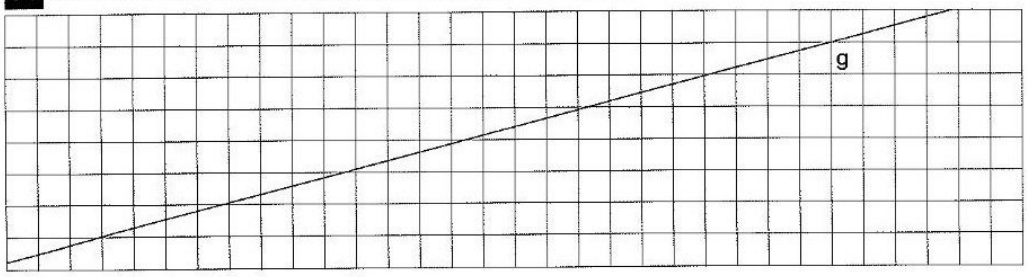

B Zeichne mit dem Geodreieck vier Geraden, die zu g senkrecht sind.

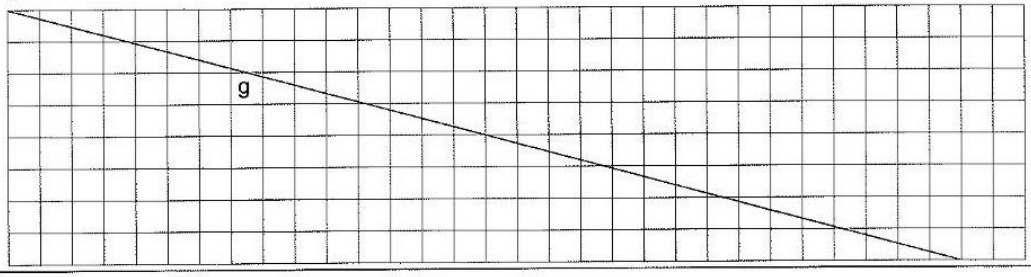

Station

E

Umfänge von Figuren

Sind die Umfänge der einzelnen Figuren gleich? Kreuze an. Die Buchstaben der richtigen Antworten ergeben ein Lösungswort.

A

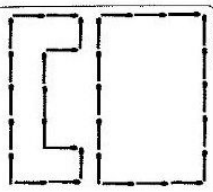

P ja L nein

B

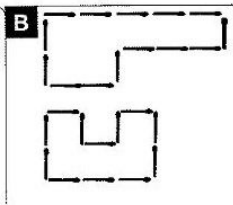

E ja A nein

C

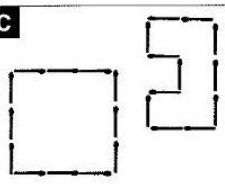

P ja O nein

D

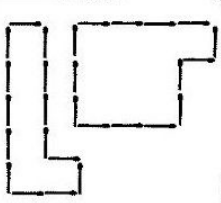

A ja P nein

E

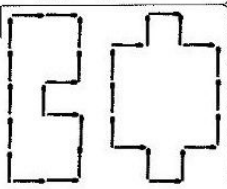

G ja A nein

F

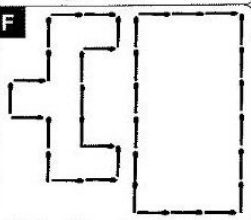

E ja R nein

G

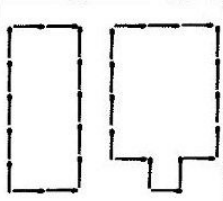

D ja I nein

Lösungswort:

A	B	C	D	E	F	G

Angaben zu den Urhebern und Lizenzbedingungen der einzelnen Bestandteile dieses Dokuments finden Sie unter
https://www.tutory.de/entdecken/dokument/stationenlernen-geometrie-3-4-xi

Station P

Hüllkurven

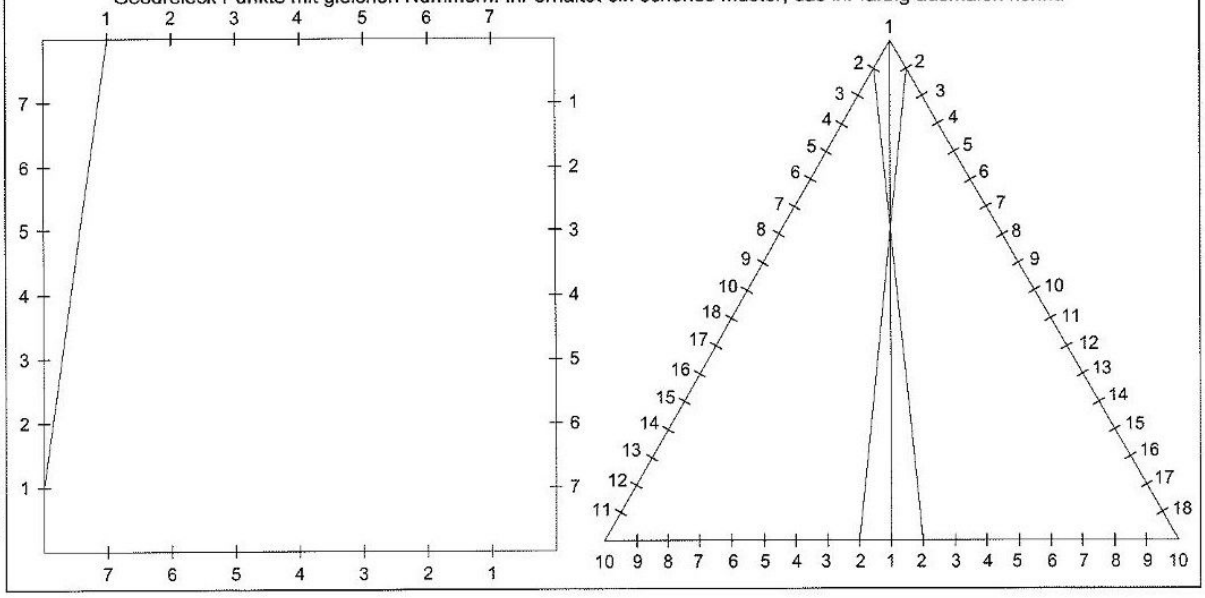

Verbindet in dem Viereck bei den *benachbarten* Seiten und in dem gleichseitigen Dreieck *über Kreuz* mit dem Geodreieck Punkte mit gleichen Nummern. Ihr erhaltet ein schönes Muster, das ihr farbig ausmalen könnt.

Station E

Spiegeln im Gitternetz

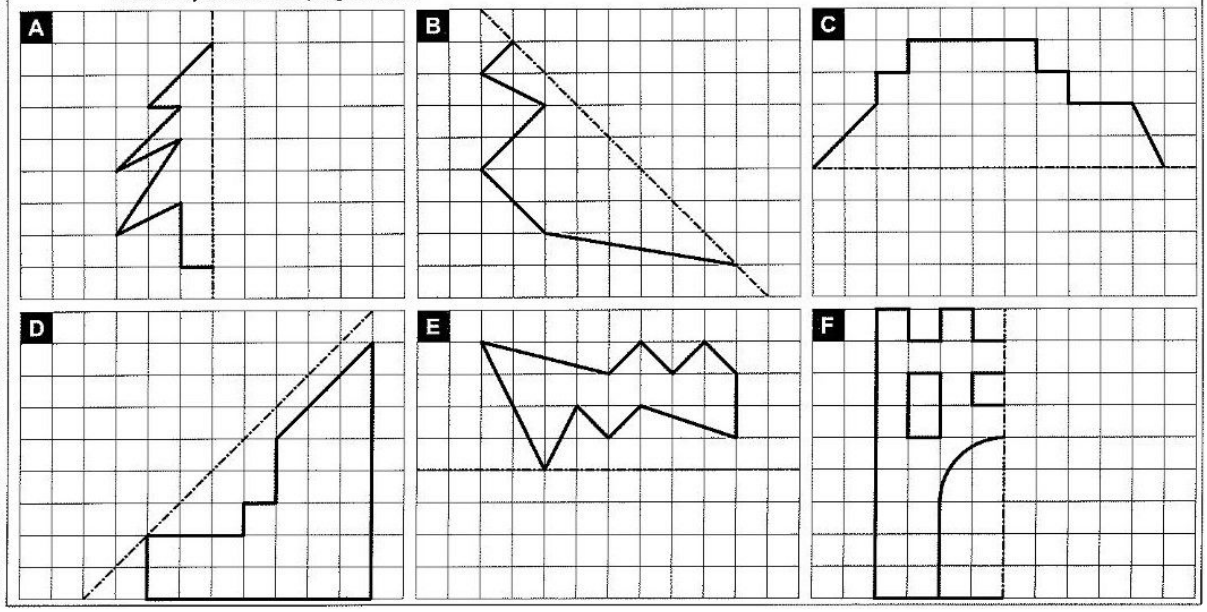

Zeichne jeweils die Spiegelbilder.

Angaben zu den Urhebern und Lizenzbedingungen der einzelnen Bestandteile dieses Dokuments finden Sie unter
https://www.tutory.de/entdecken/dokument/stationenlernen-geometrie-3-4-xi