Station

E

Punkte verbinden

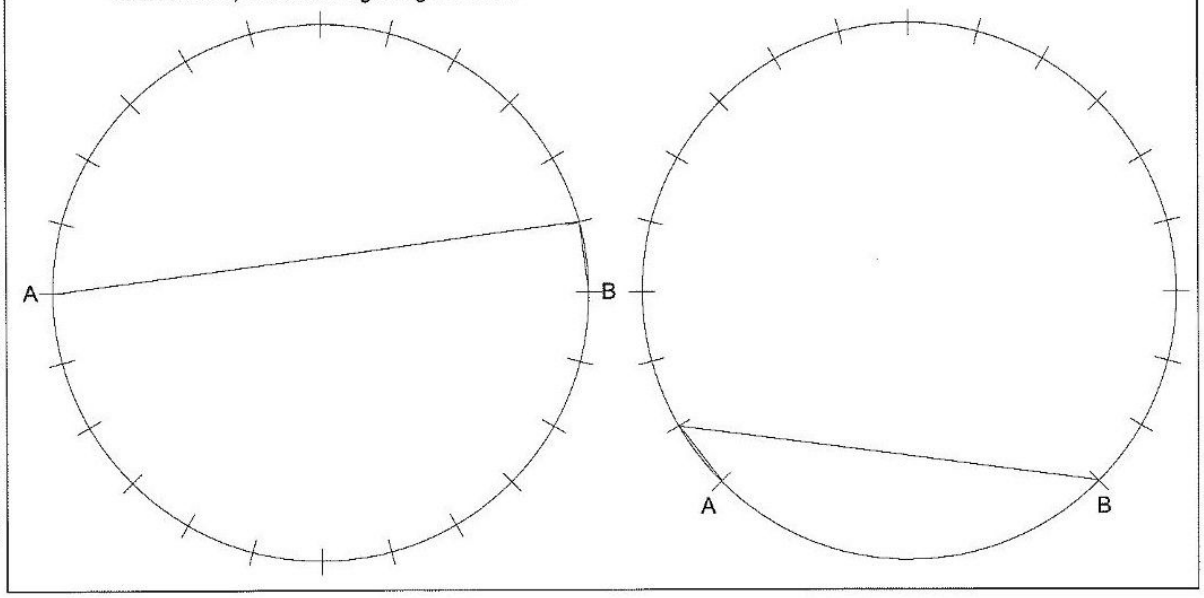

Verbinde die Punkte A und B mit jedem Punkt auf dem Umfang des Kreises. Je exakter du zeichnest, umso schöner wird dein Bild, dass du farbig anlegen kannst.

Station

E

Längenmessung mit dem Geodreieck

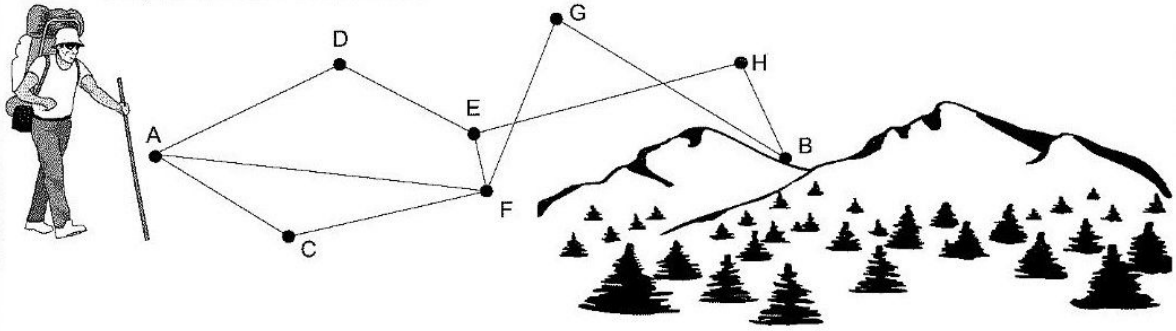

Herr Longleg wandert für sein Leben gerne. Welche Strecke er einschlägt, entscheidet er ganz nach Gefühl. Miss einmal die Streckenzüge nach. Was ist wohl der längste Weg von A nach B? Ein Zentimeter in der Zeichnung entspricht 500 Meter in Wirklichkeit.

Weg von ... nach	Einzellängen				Gesamtlänge
$\overline{ACFGB}$	$\overline{AC}$	$\overline{CF}$	$\overline{FG}$	$\overline{GB}$	km
$\overline{ADEHB}$	$\overline{AD}$	$\overline{DE}$	$\overline{EH}$	$\overline{HB}$	km
$\overline{AFEHB}$	$\overline{AF}$	$\overline{FE}$	$\overline{EH}$	$\overline{HB}$	km

Angaben zu den Urhebern und Lizenzbedingungen der einzelnen Bestandteile dieses Dokuments finden Sie unter
https://www.tutory.de/entdecken/dokument/stationenlernen-geometrie-3-4-xiii

Station

E

Parallel und senkrecht

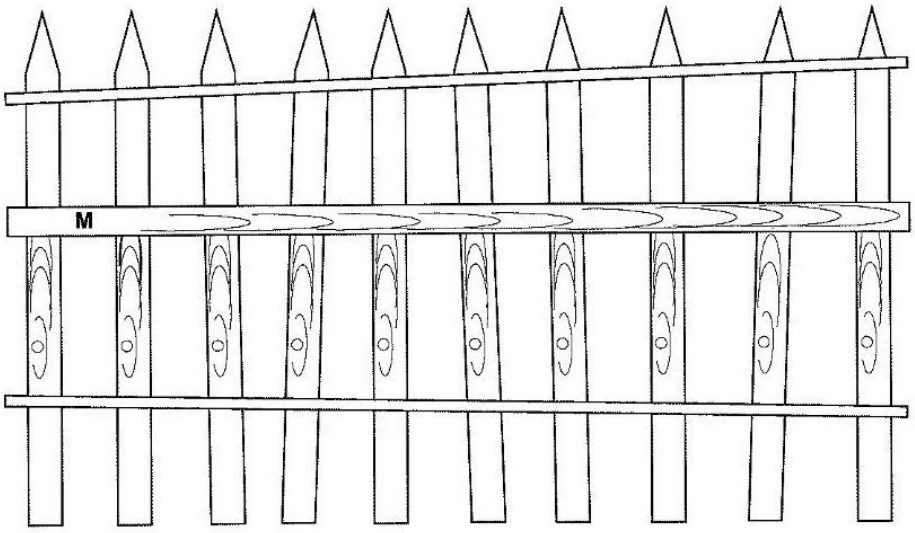

Beim Bau eines Zaunes wurde nicht sorgfältig gearbeitet. Überprüfe mit dem Geodreieck, welche Pfosten senkrecht zum Mittelbalken M stehen und zeichne die rechten Winkel ein.

Station

P

Muster und Ordnungen

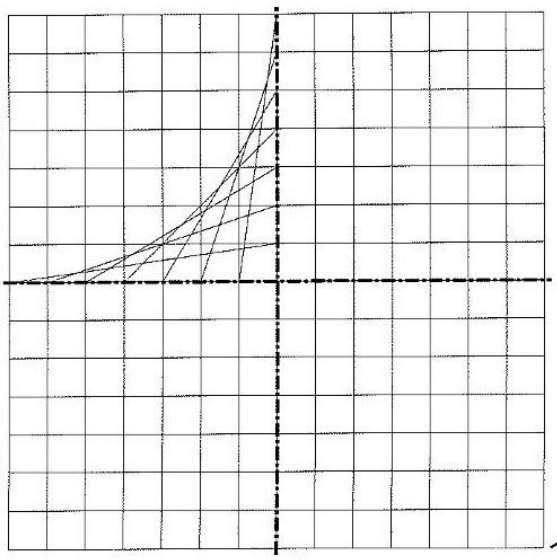

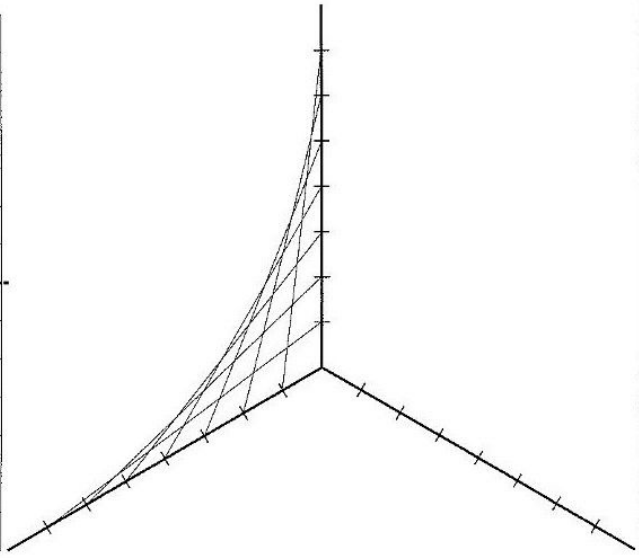

Übertragt die vorgegebenen Muster entsprechend in die freien Felder. Ihr könnt die Bilder farbig anlegen.

Angaben zu den Urhebern und Lizenzbedingungen der einzelnen Bestandteile dieses Dokuments finden Sie unter
https://www.tutory.de/entdecken/dokument/stationenlernen-geometrie-3-4-xiii