Station

Spiegeln im Gitternetz

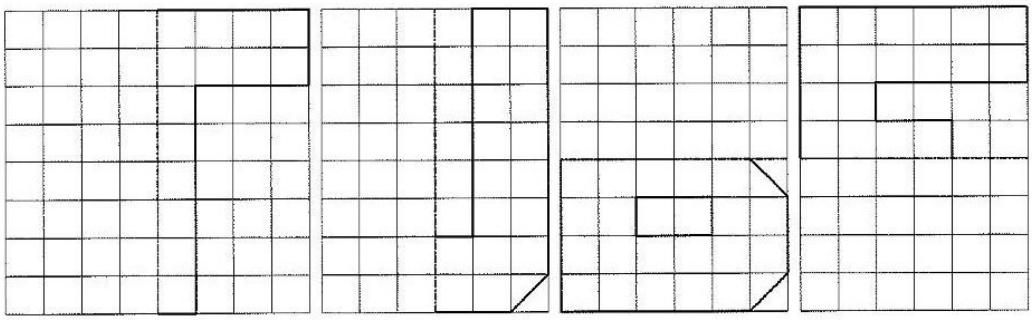

Spiegele die Figur an der gekennzeichneten Achse. Du erhältst ein Wort. Wie heißt es?

KOHL VERLAG Stationenlernen Mathematik / 4. Schuljahr - Bestell-Nr. 11 398

Station

Muster und Ordnungen

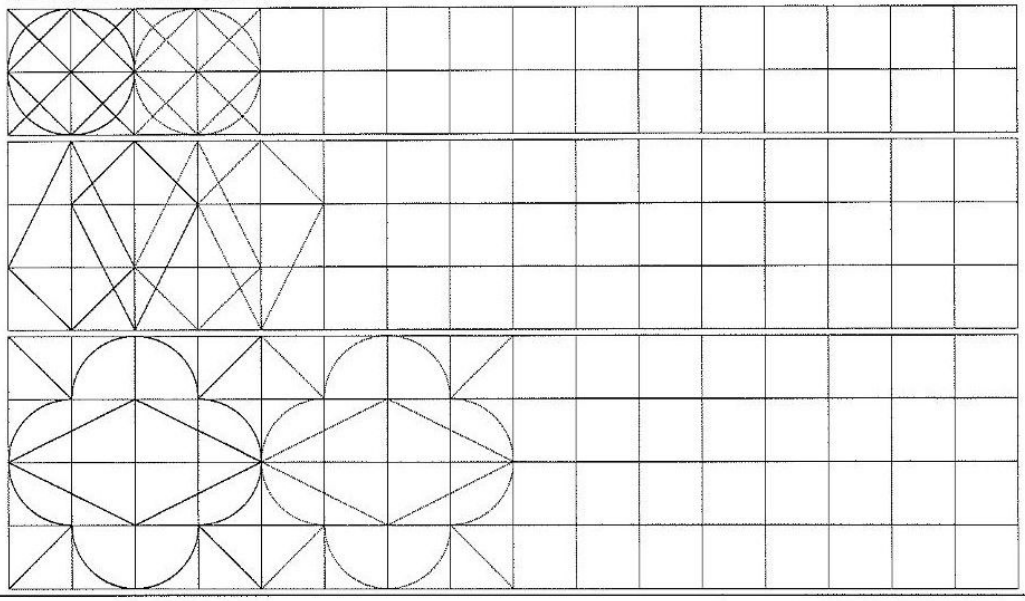

Zeichne die Muster weiter.

Angaben zu den Urhebern und Lizenzbedingungen der einzelnen Bestandteile dieses Dokuments finden Sie unter
https://www.tutory.de/entdecken/dokument/stationenlernen-mathematik-4-xxv

Angaben zu den Urhebern und Lizenzbedingungen der einzelnen Bestandteile dieses Dokuments finden Sie unter
https://www.tutory.de/entdecken/dokument/stationenlernen-mathematik-4-xxv