Beschreibung

In diesem Dokument geht es um Schrägbilder. Die Aufgaben beziehen sich darauf, dass Schrägbilder gezeichnet bzw. vervollständigt werden sollen. Darüber hinaus sind auch Aufgaben enthalten, bei denen die Größen der Kantenlängen oder Ähnliches ermittelt werden soll.

Schrägbilder vervollständigen

①

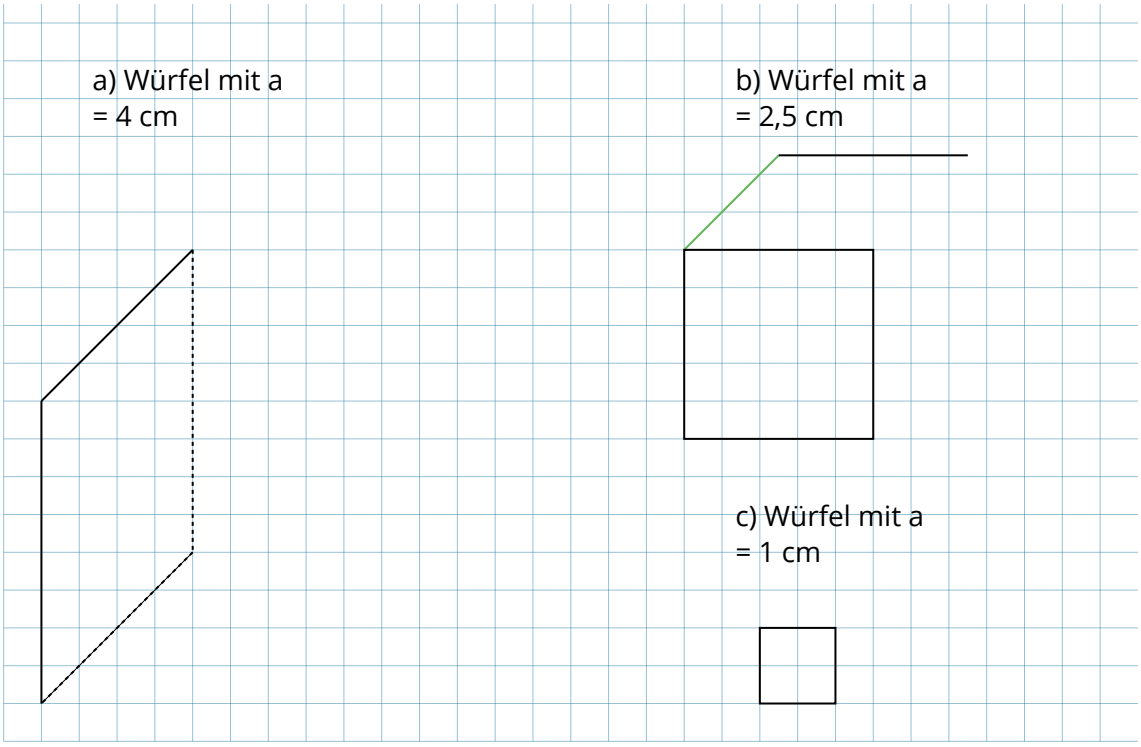

Vervollständige die angefangenen Schrägbilder.

Für die Erstellung von unvollständigen Schrägbildern eignet sich die Linienform. Diese kann ebenso in Kombination mit den Formen Rechteck und Polygon verwendet werden.

Angaben zu den Urhebern und Lizenzbedingungen der einzelnen Bestandteile dieses Dokuments finden Sie unter
https://www.tutory.de/tutory/dokument/schragbilder-zeichnen-klasse-56

②

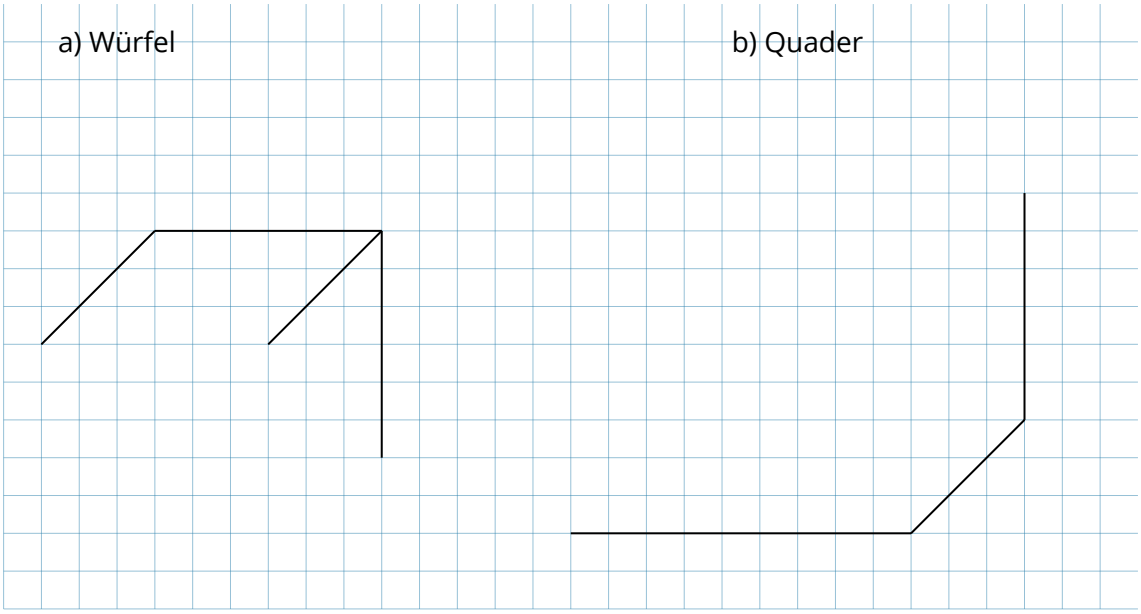

Vervollständige die angefangenen Schrägbilder.

③

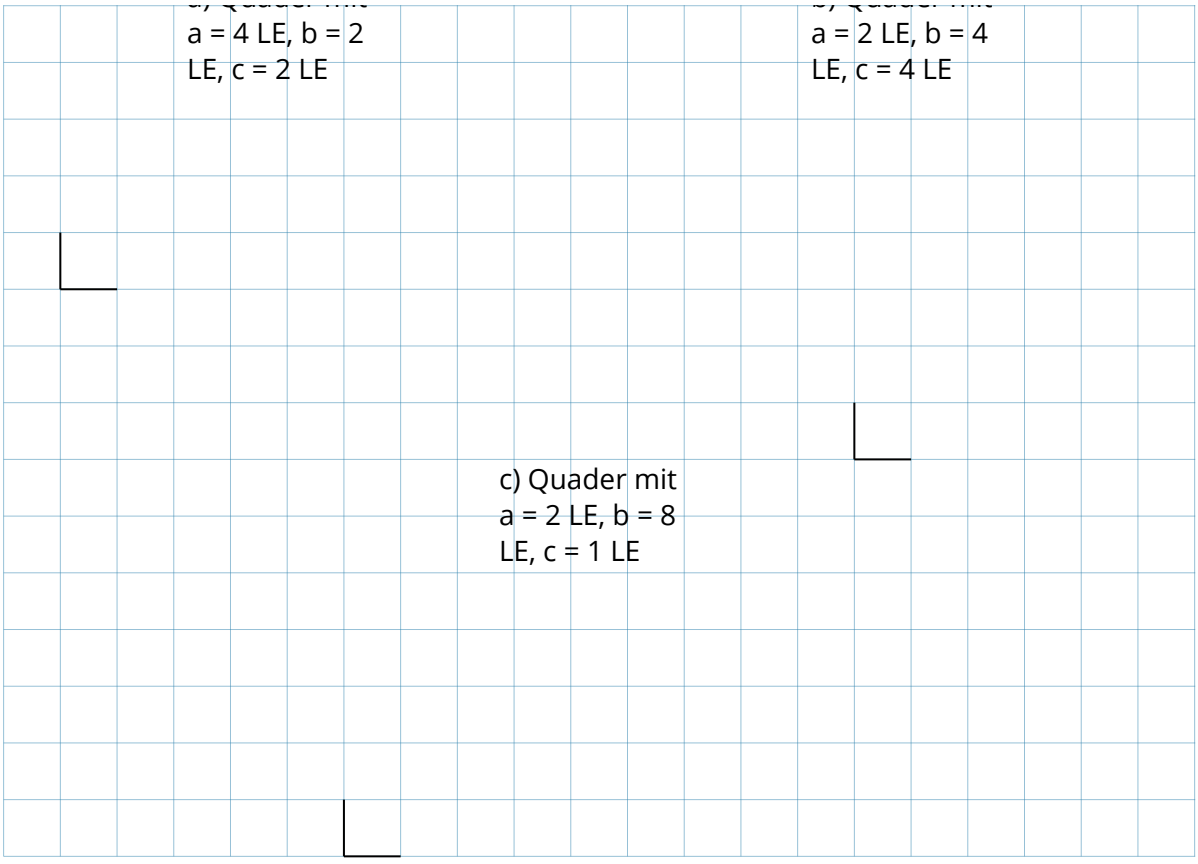

Vervollständige die angefangenen Schrägbilder.
Für die Quader gilt: Die Länge (Grundkante) soll a heißen, die Breite (Tiefe) b und die Höhe c. Vorgegeben ist jeweils die linke untere Ecke. (1 Kästchen = 1 LE)

Angaben zu den Urhebern und Lizenzbedingungen der einzelnen Bestandteile dieses Dokuments finden Sie unter
https://www.tutory.de/tutory/dokument/schragbilder-zeichnen-klasse-56

④ Ergänze in den Schrägbildern die fehlenden Strecken. Miss die Längen und gib die wirklichen Abmessungen der Quader an. (Tipp: Nach hinten verlaufende Kanten erscheinen im Schrägbild nur halb so lang.)

a) Länge: a = _____ cm

Breite (Tiefe) b = _____ cm

Höhe c = _____ cm

b) Länge: a = _____ cm

Breite (Tiefe) b = _____ cm

Höhe c = _____ cm

a)

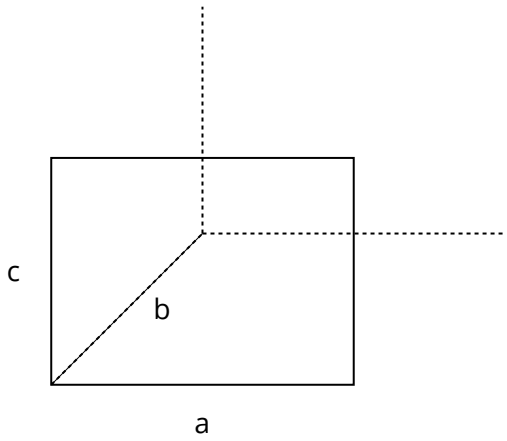

b)

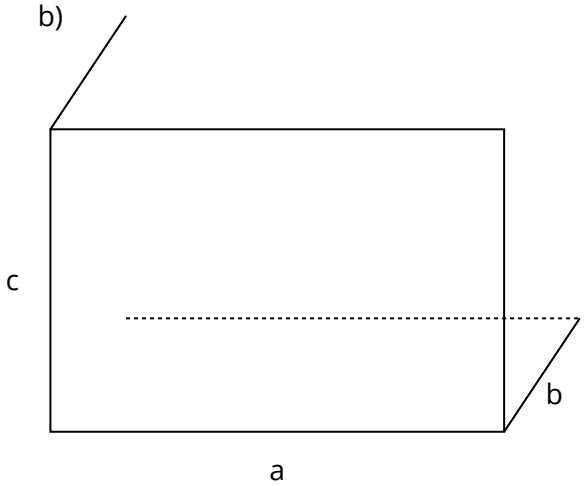

⑤

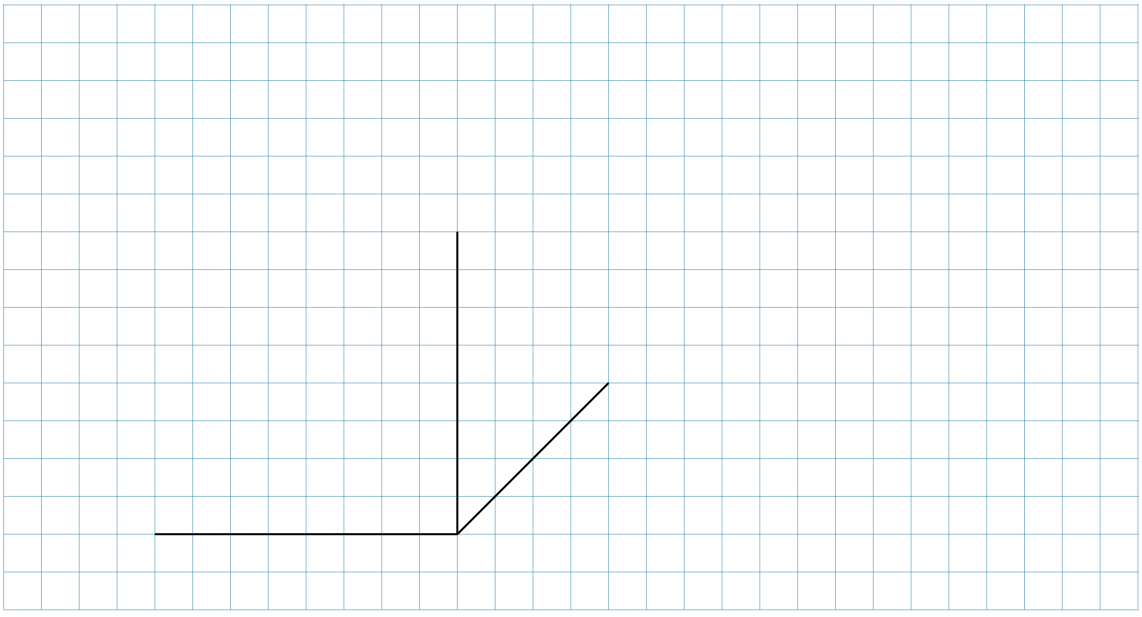

Vervollständige die Zeichnung zum Schrägbild eines Quaders.

Angaben zu den Urhebern und Lizenzbedingungen der einzelnen Bestandteile dieses Dokuments finden Sie unter
https://www.tutory.de/tutory/dokument/schragbilder-zeichnen-klasse-56

Fehler erkennen

⑥ Die abgebildeten Schrägbilder von Quadern weisen Fehler auf. Markiere die Fehler und zeichne die Schrägbilder mit richtig verlaufenden Linien.

a)

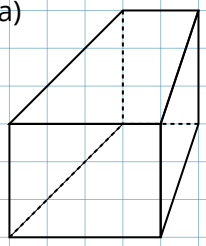

b)

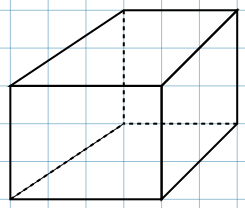

c)

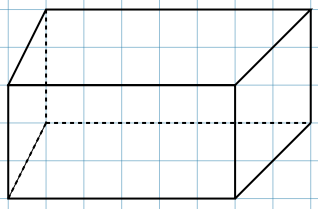

d)

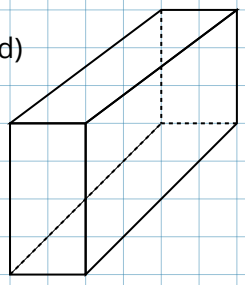

Korrekturen

a)

b)

c)

d)

Angaben zu den Urhebern und Lizenzbedingungen der einzelnen Bestandteile dieses Dokuments finden Sie unter
https://www.tutory.de/tutory/dokument/schragbilder-zeichnen-klasse-56

Schrägbilder zeichnen

⑦ Zeichne je ein Schrägbild (G: Grundfläche, V: Vorderfläche).

a)

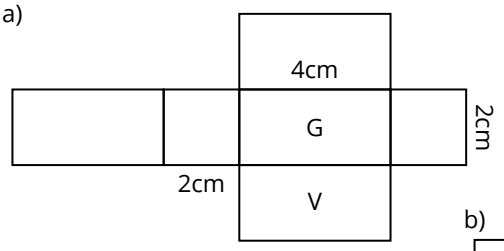

b)

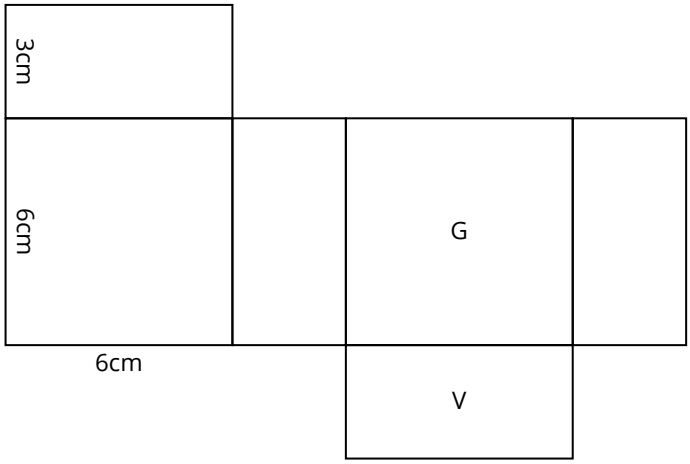

Angaben zu den Urhebern und Lizenzbedingungen der einzelnen Bestandteile dieses Dokuments finden Sie unter
https://www.tutory.de/tutory/dokument/schragbilder-zeichnen-klasse-56

⑧

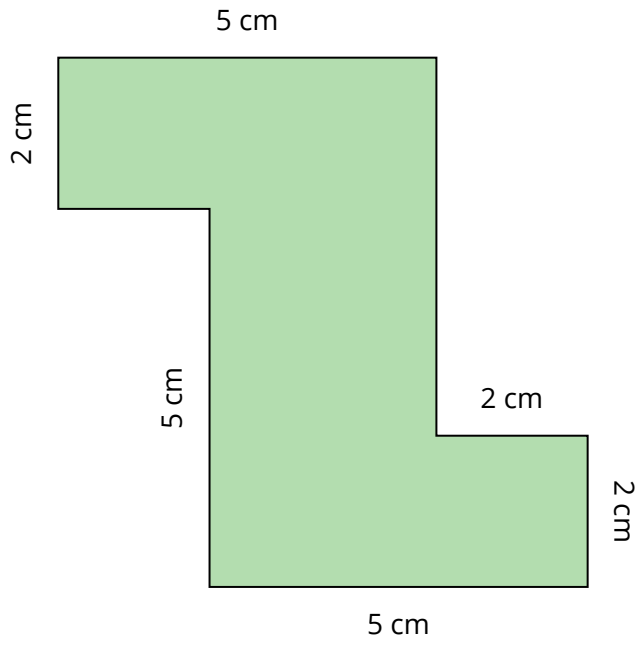

Zeichne das Schrägbild des Körpers, dessen Vorderfläche du unten abgebildet siehst, in Originalgröße in dein Übungsheft. Seine Breite (Tiefe) soll 2 cm betragen.

Angaben zu den Urhebern und Lizenzbedingungen der einzelnen Bestandteile dieses Dokuments finden Sie unter
https://www.tutory.de/tutory/dokument/schragbilder-zeichnen-klasse-56

⑨

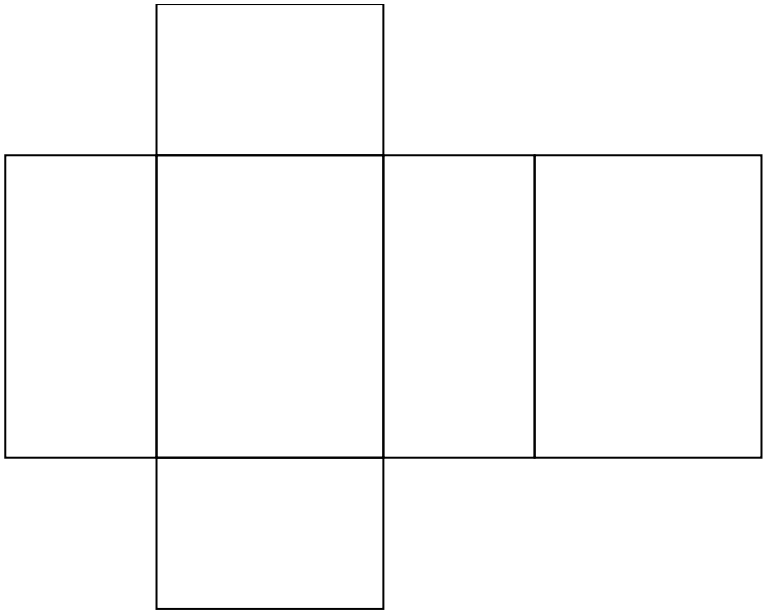

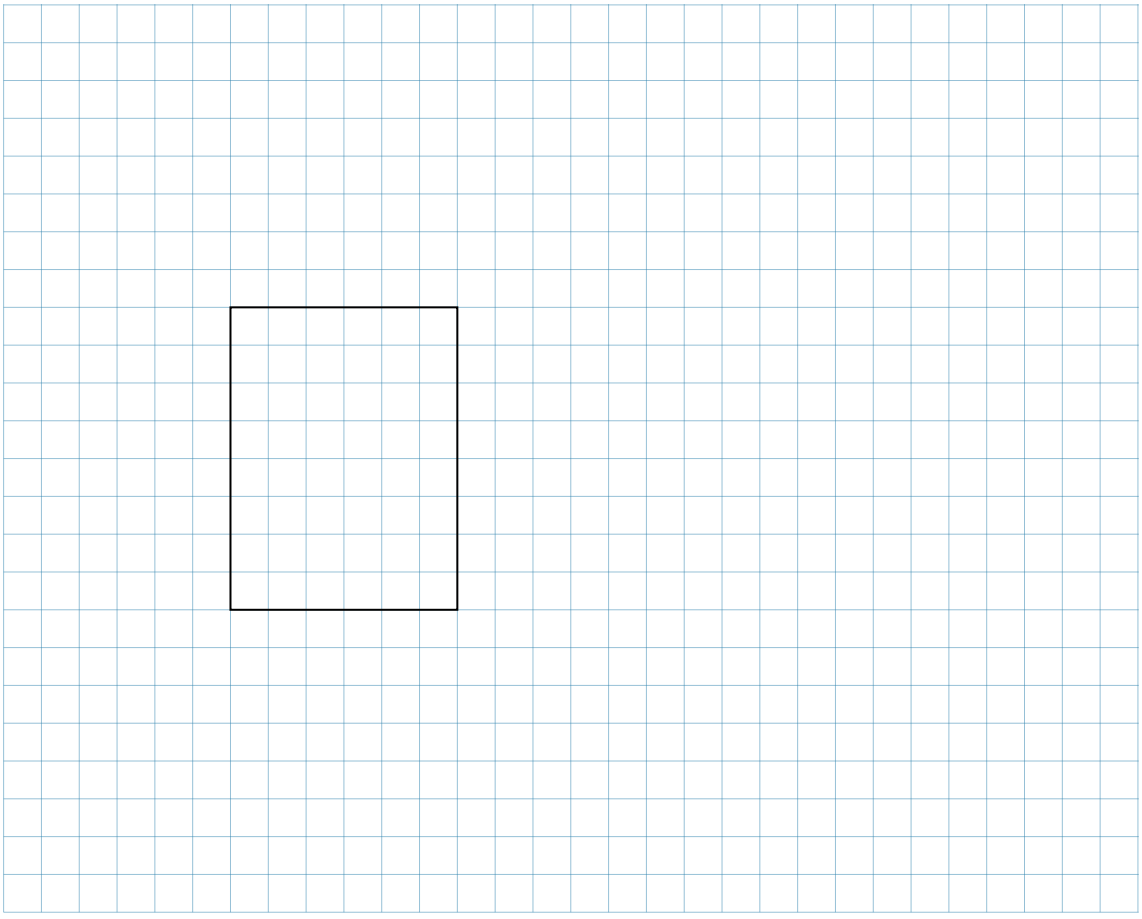

Ergänze das vorgegebene Rechteck zu einem Schrägbild, das zum Quadernetz passt.

Angaben zu den Urhebern und Lizenzbedingungen der einzelnen Bestandteile dieses Dokuments finden Sie unter
https://www.tutory.de/tutory/dokument/schragbilder-zeichnen-klasse-56

(10)

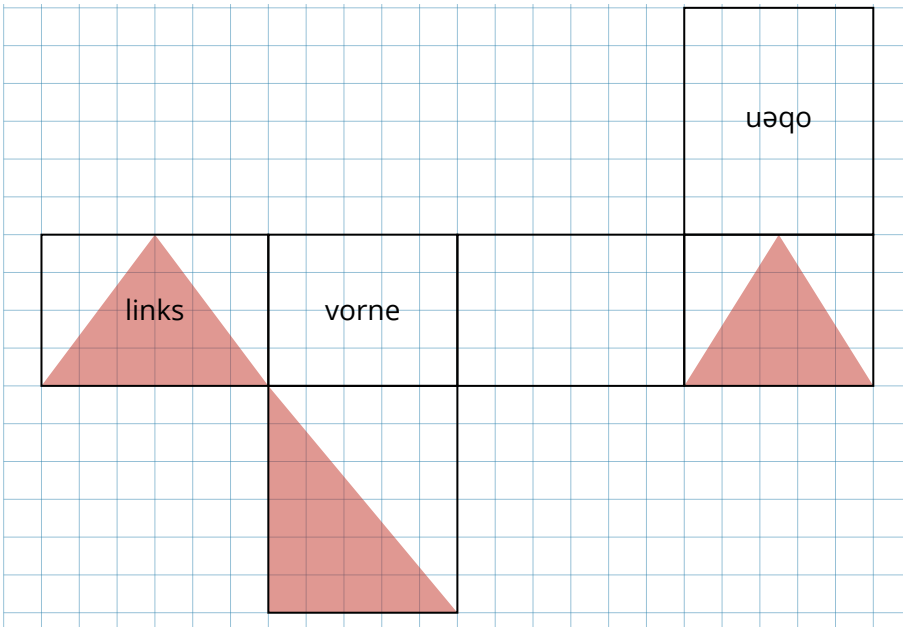

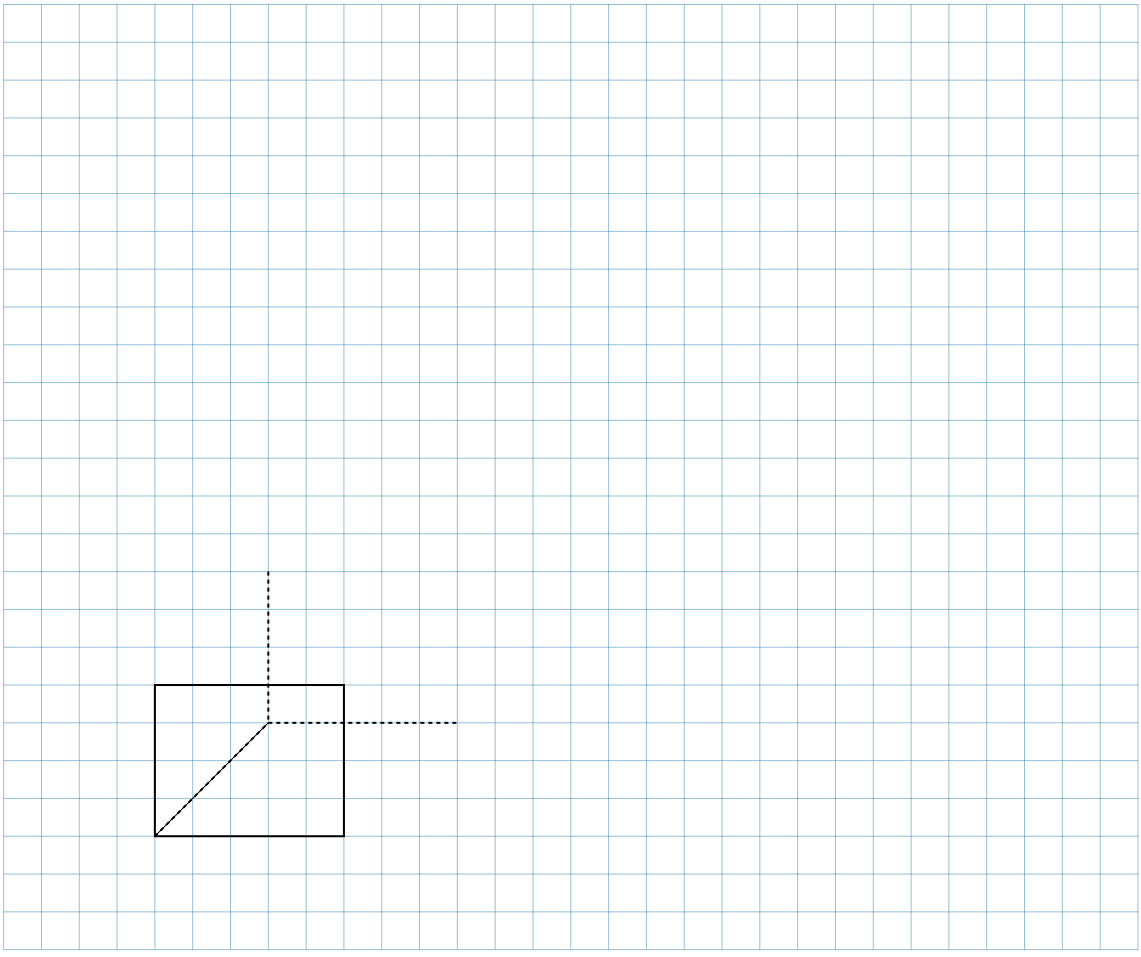

Zeichne das Schrägbild, das zum vorgegebenen Netz passt. Übernimm auch die Färbung. Das vorgegebene Rechteck soll die Vorderfläche sein.

Angaben zu den Urhebern und Lizenzbedingungen der einzelnen Bestandteile dieses Dokuments finden Sie unter
https://www.tutory.de/tutory/dokument/schragbilder-zeichnen-klasse-56

(11) Zeichne das Schrägbild eines Quaders mit den Maßen:
a = 2 cm
b = 2 cm
c = 1,5 cm

(12) Aufgabe 12

a) Zeichne das Schrägbild eines Würfels mit der Kantenlänge a = 4,0 cm in Kavalierperspektive.
b) Markiere alle Kanten farbig, die verkürzt dargestellt werden.

Angaben zu den Urhebern und Lizenzbedingungen der einzelnen Bestandteile dieses Dokuments finden Sie unter
https://www.tutory.de/tutory/dokument/schragbilder-zeichnen-klasse-56